Policz gałki lodów.
Zapisz odpowiednie równania.

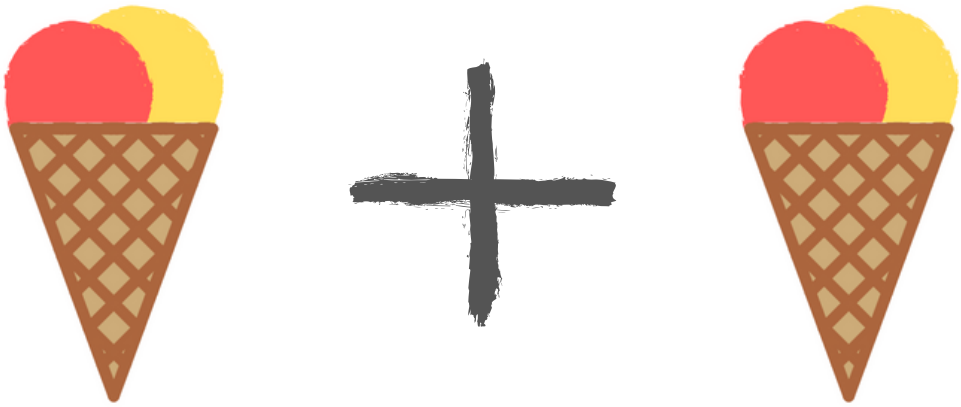

__ + __ = __

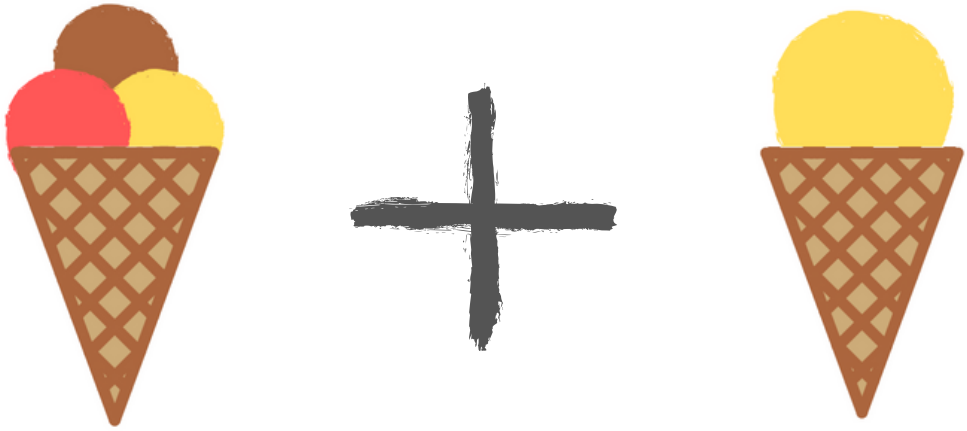

__ + __ = __

Narysuj odpowiednią ilość gałek.

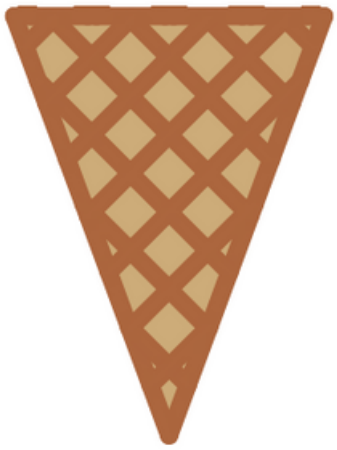

5

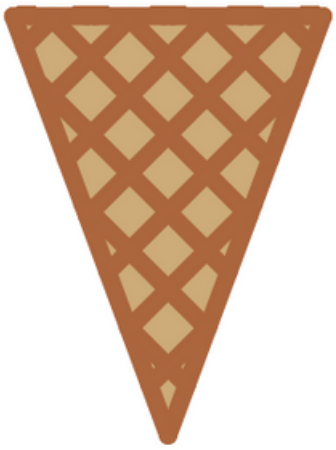

3

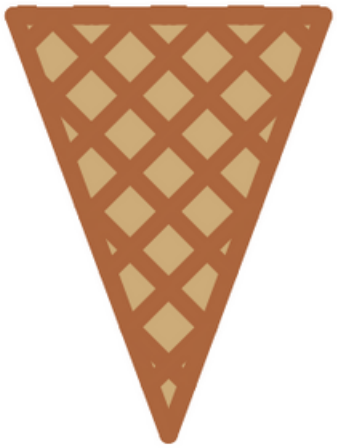

2

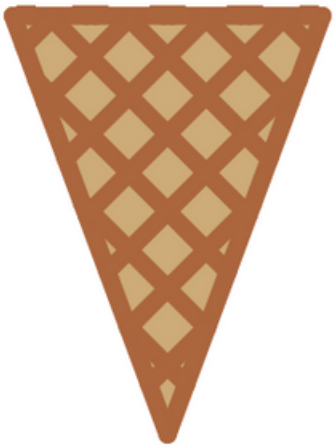

4

Połącz lody z cyfrą zgodną z ilością gałek.

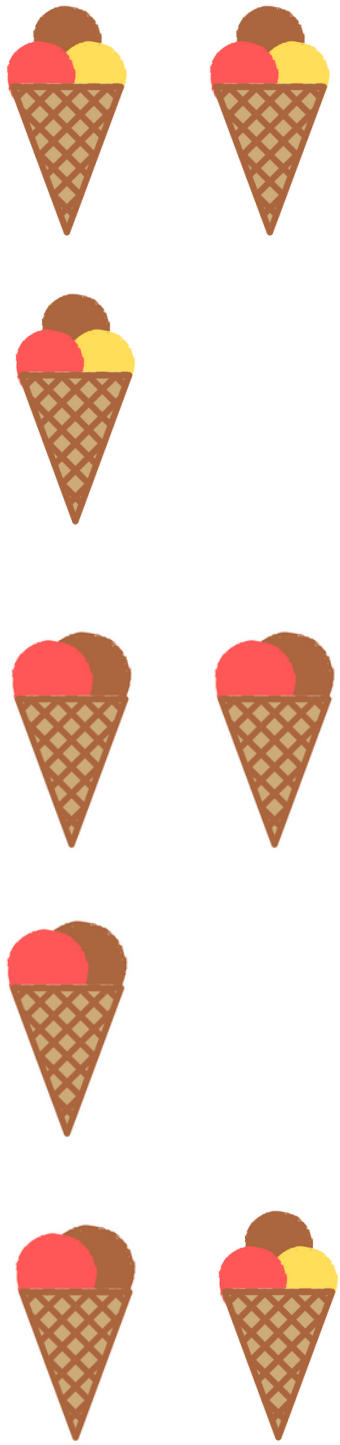

4

5

3

6

2

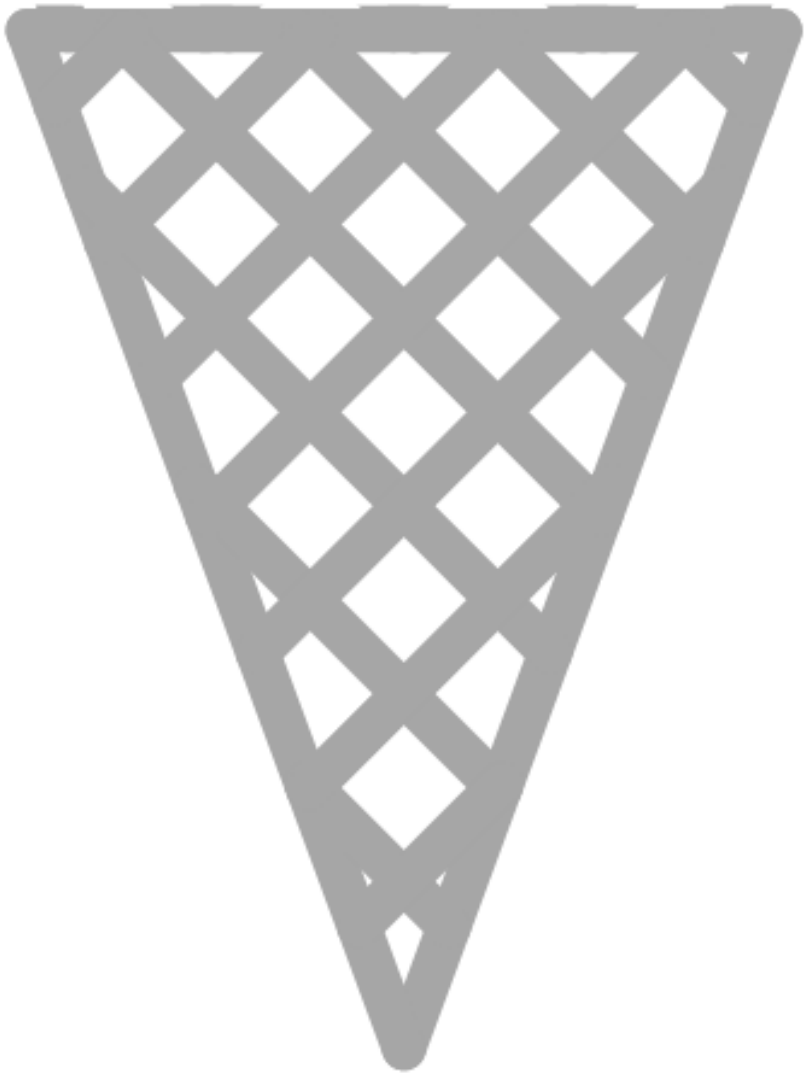

Narysuj w wafelku tyle samo gałek, ile masz lat.
Pokoloruj rysunek.